بسم الله الرحمن الرحیم

موضوع:پاسخنامه سوالات آمادگی مرآت پایه ششم

تهیه کننده:فاطمه قاسمی

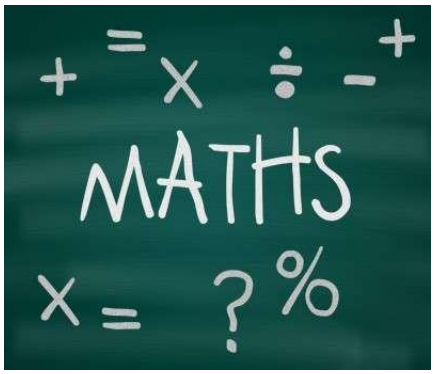

شماره سوال	گزینه ی ۱)	گزینه ی ۲)	گزینه ی۳)	گزینه ی ۴)
۱			☺	
۲			☺	
۳		☺		
۴			☺	
۵			☺	
۶				☺
۷			☺	
۸		☺		
۹			☺	
۱۰		☺		
۱۱			☺	
۱۲	☺			
۱۳		☺		
۱۴				☺
۱۵				☺
۱۶		☺		
۱۷	☺			

۱۸	☺			
۱۹			☺	
۲۰	☺			
۲۱		☺		
۲۲	☺			
۲۳	☺			
۲۴				
۲۵			☺	
۲۶	☺			
۲۷				☺
۲۸	☺			
۲۹		☺		
۳۰		☺		
۳۱		☺		
۳۲				☺
۳۳		☺		
۳۴				☺
۳۵		☺		

۳۶		☺		
۳۷	☺			
۳۸		☺		
۳۹	☺			
۴۰				☺

سوال ۲۴ مساحت مثلث می شود ۱۳ سانتی متر مربع که در بین گزینه ها نیست.